Activités mathématiques de la semaine 8 MS

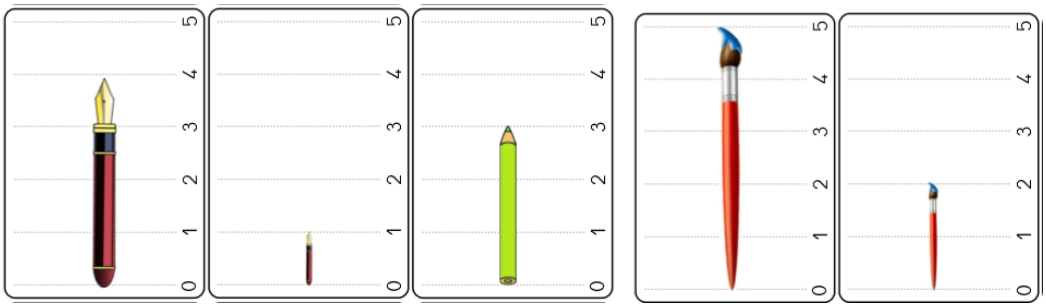

Lundi : Quelle est la carte la plus forte ?

Mardi : Trouve le nombre mystère. Chaque case contient une image qui correspond à un nombre de 1 à 5.

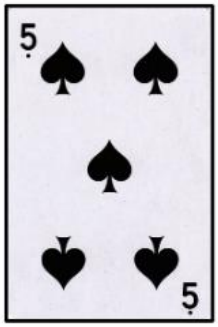	Le nombre mystère	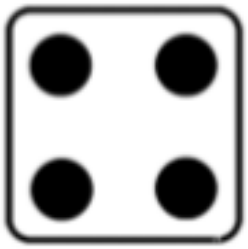
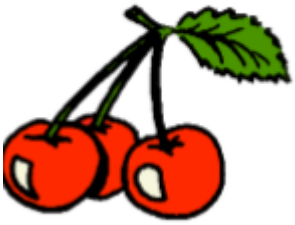	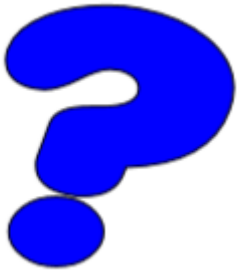	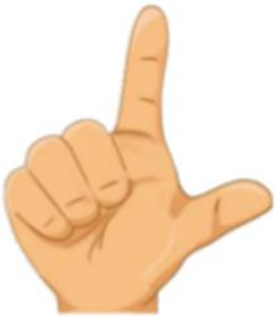

Il en manque 1. A toi de le trouver

Jeudi : le nombre mystère

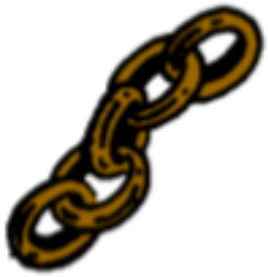	Le nombre mystère	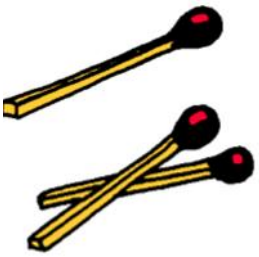
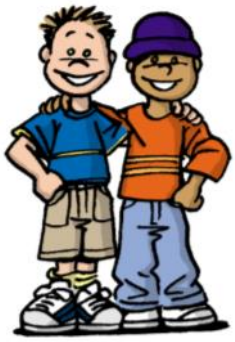	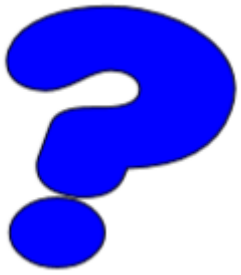	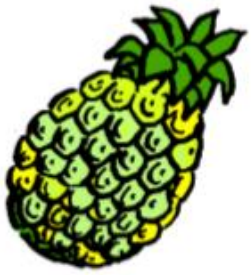